ESCOLA: _____

NOME: _____

PROFESSOR: _____ DATA: ___/___ /_____

ADIÇÃO

1 - Observe o modelo e resolva as adições.

17 + 11

	D	U
+	1	7
	1	1
	2	8

18 + 3

	D	U
+		

14 + 4

	D	U
+		

22 + 5

	D	U
+		

32 + 4

	D	U
+		

31 + 7

	D	U
+		

25 + 14

	D	U
+		

19 + 6

	D	U
+		

14 + 13

	D	U
+		

64 + 12

	D	U
+		

70 + 11

	D	U
+		

16 + 12

	D	U
+		